NOM : …….. PRENOM : ……..

Contrôle de connaissance

I. Donner les formules des périmètres et des aires des figures suivantes :

	Carré	**Rectangle**
Figure	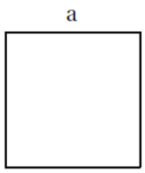	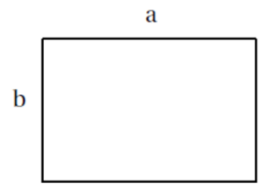
Périmètre	$P =$	$P =$
Aire	$A =$	$A =$

	Triangle	**Triangle rectangle**
Figure	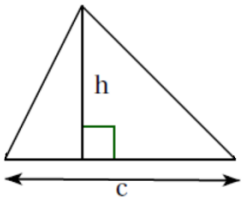	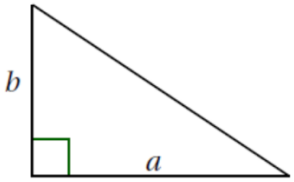
Périmètre	$P =$	$P =$
Aire	$A =$	$A =$

	Cercle
Figure	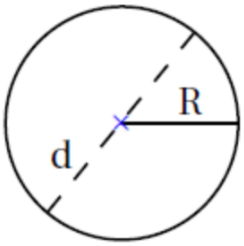
Périmètre en utilisant le rayon	$P =$
Périmètre en utilisant le diamètre	$P =$

II. Donner la valeur approchée au dixième du périmètre d'un demi-cercle de diamètre 10 cm :